سلسلة الطفل الذكي

الأرقام العربية

الأسم : _____

الفصل : _____

المدرسة : _____

إعداد وتجهيز وإخراج فني

شريف نبيل

نيو لينك الدولية للنشر والتدريب
NEWLINK INTERNATIONAL PUBLISHING AND TRAINING

الشركة المصرية الدولية للنشر والتدريب
Egyptian International Company for Publishing and training

obeikandl.com

ضع علامة ✓ على الأكبر حجما

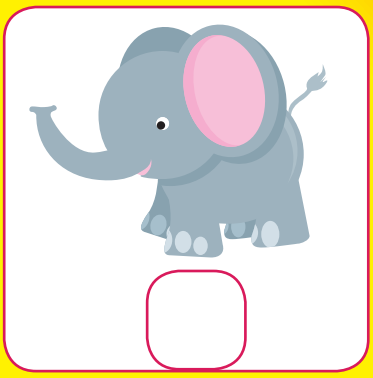

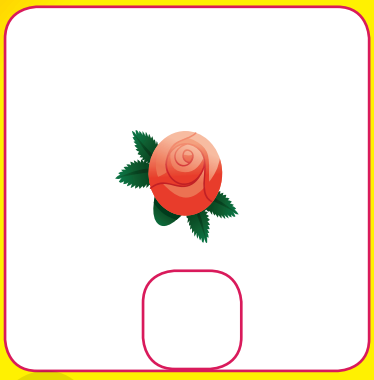

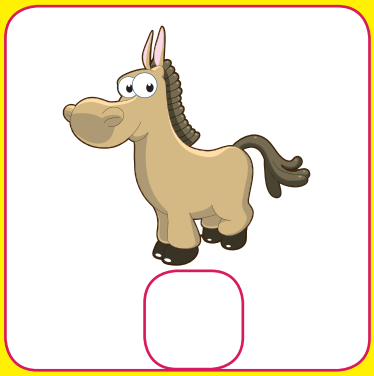

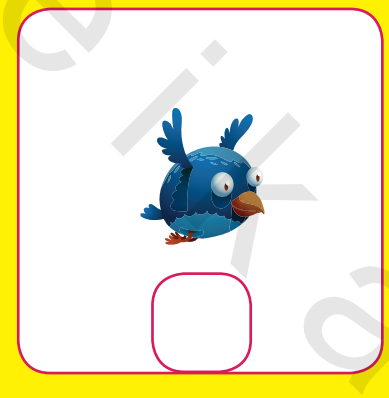

ضع علامة ✓ على الأصغر حجما

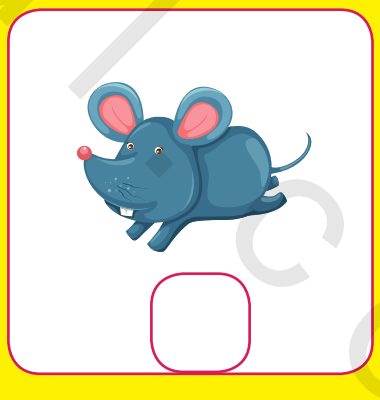

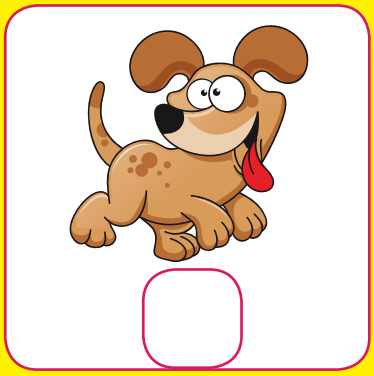

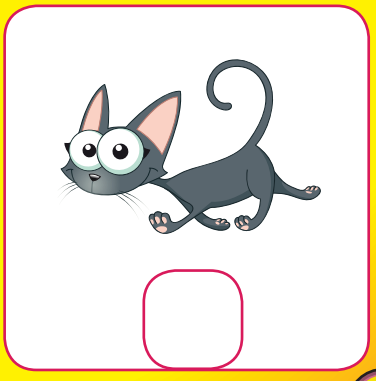

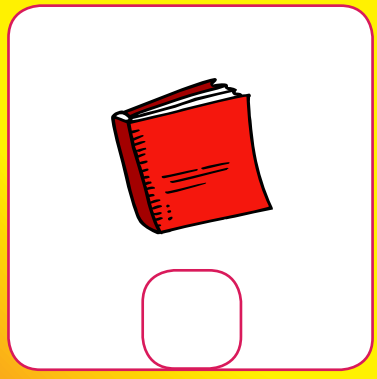

obeikandl.com

عد وأكتب العدد

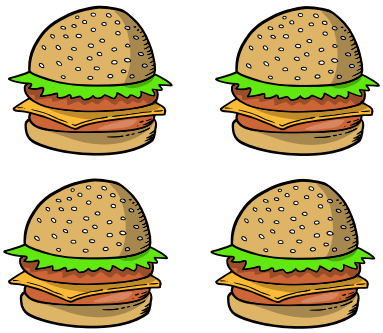

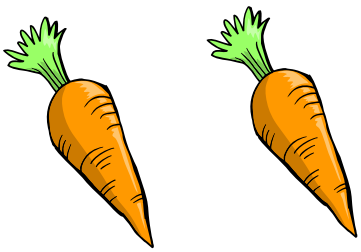

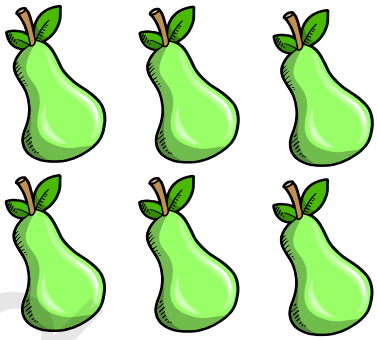

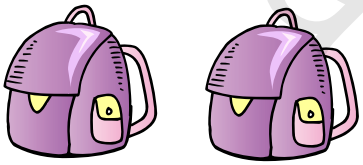

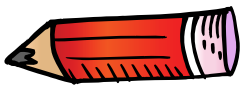

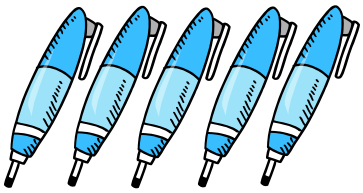

obeikandl.com

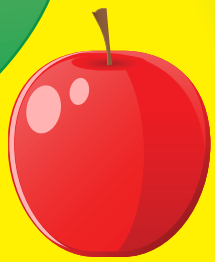

١

١ ١ ١ ١

واحد

٢

٢ ٢ ٢ ٢

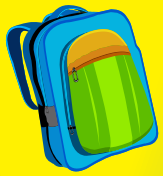

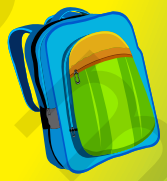

اثنان

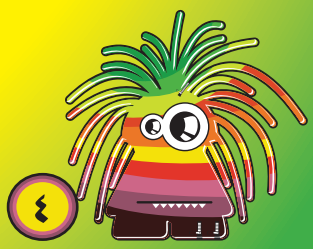

٣

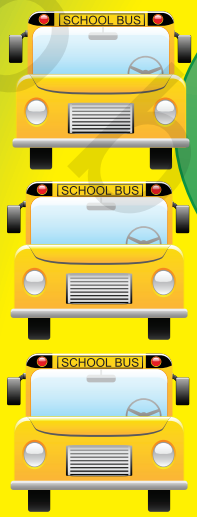

٣	٣	٣	٣

ثلاثة

٤

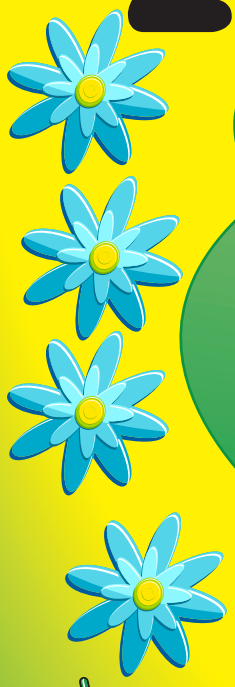

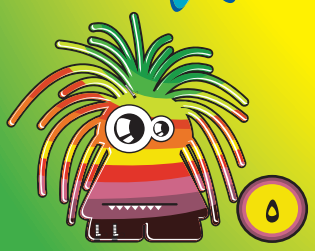

٤	٤	٤	٤

أربعة

٥

٥	٥	٥	٥

خمسة

٦

٦	٦	٦	٦

ستة

٧

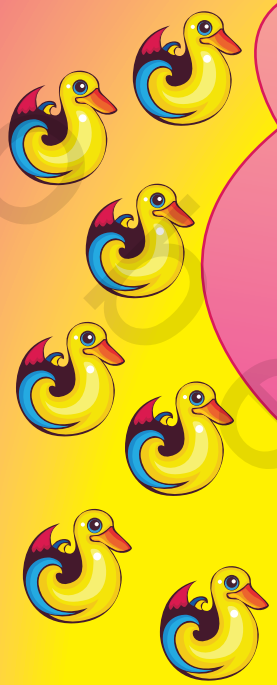

٧	٧	٧	٧

سبعة

٨

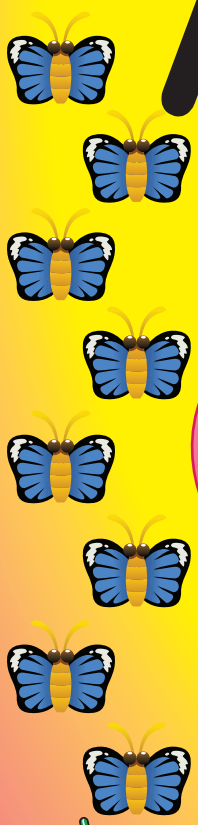

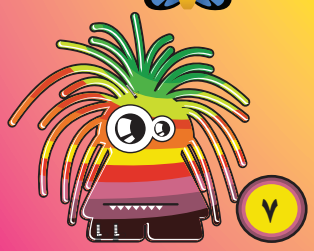

٨	٨	٨	٨

ثمانية

٩

٩	٩	٩	٩

تسعة

١٠

١٠	١٠	١٠	١٠

عشرة

١١

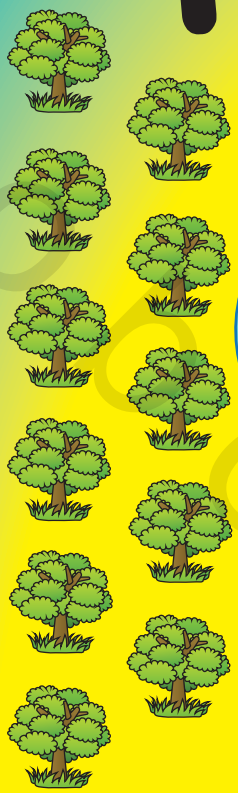

١١	١١	١١	١١

أحد عشر

١٢

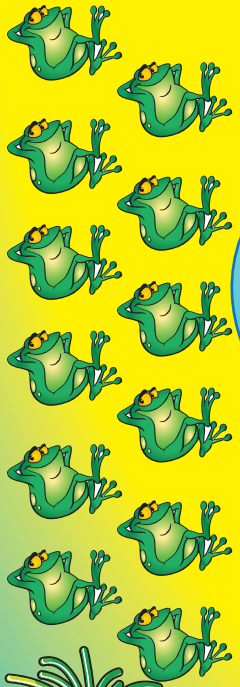

١٢	١٢	١٢	١٢

اثنى عشر

١٣	١٣	١٣	١٣

١٣

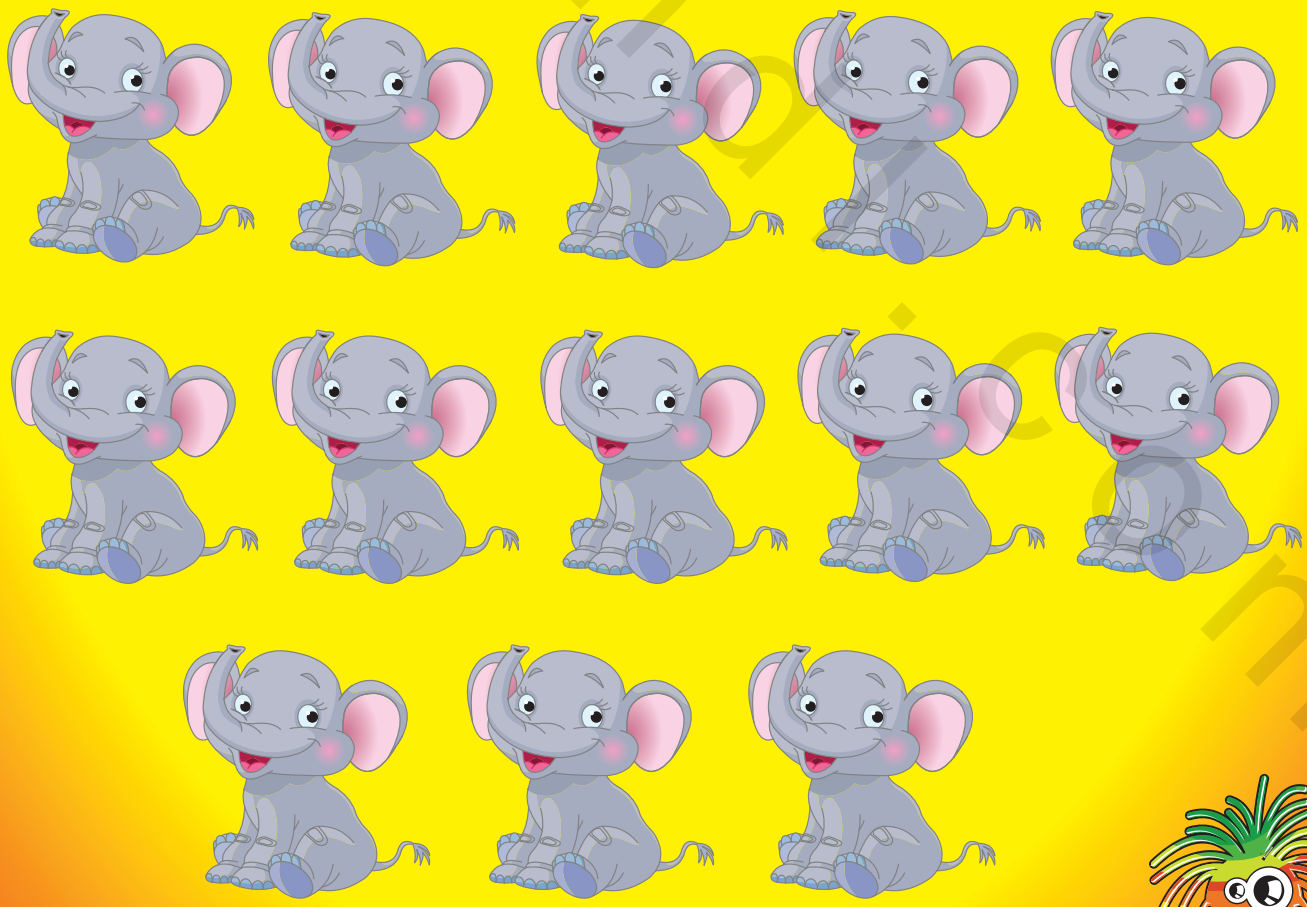

ثلاثة عشر

١٤	١٤	١٤	١٤

١٤

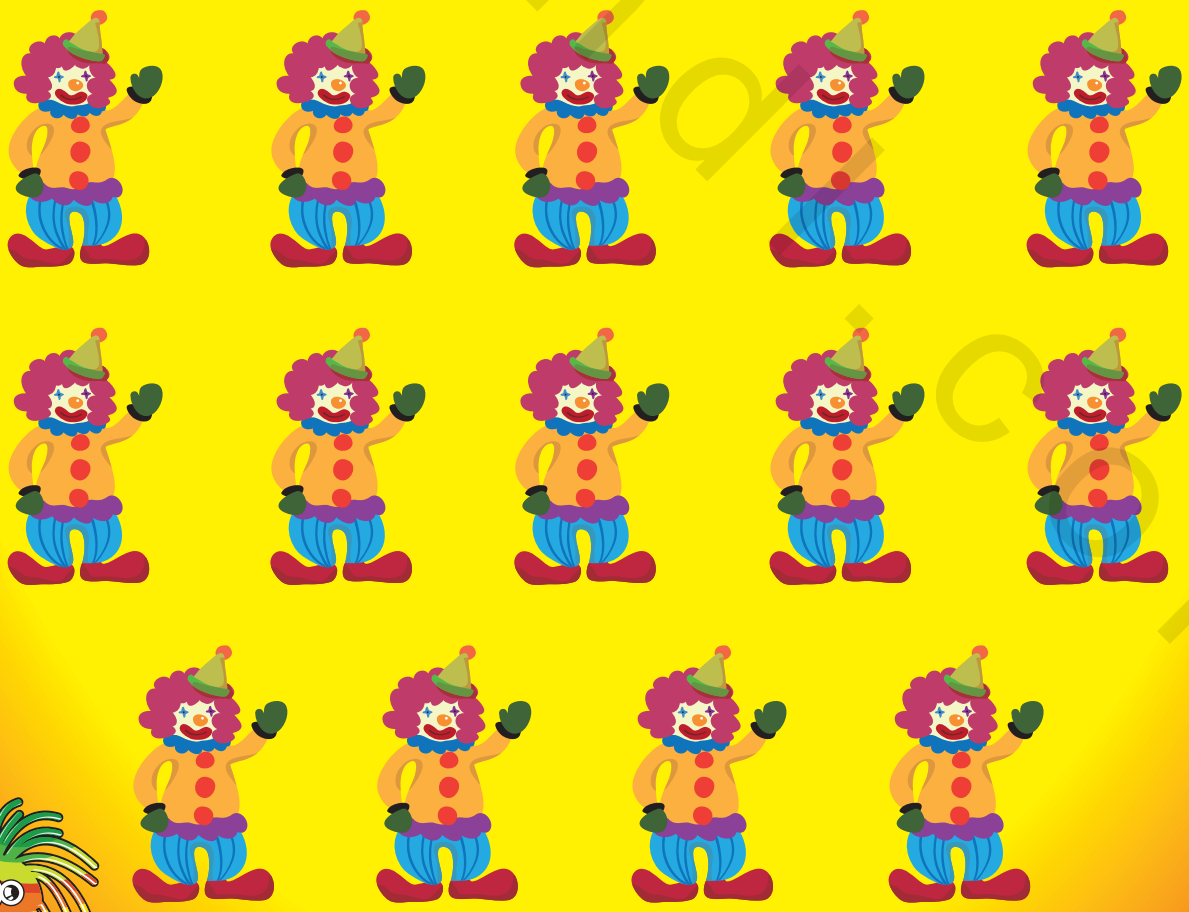

أربعة عشر

	١٥	١٥	١٥

خمسة عشر

١٥

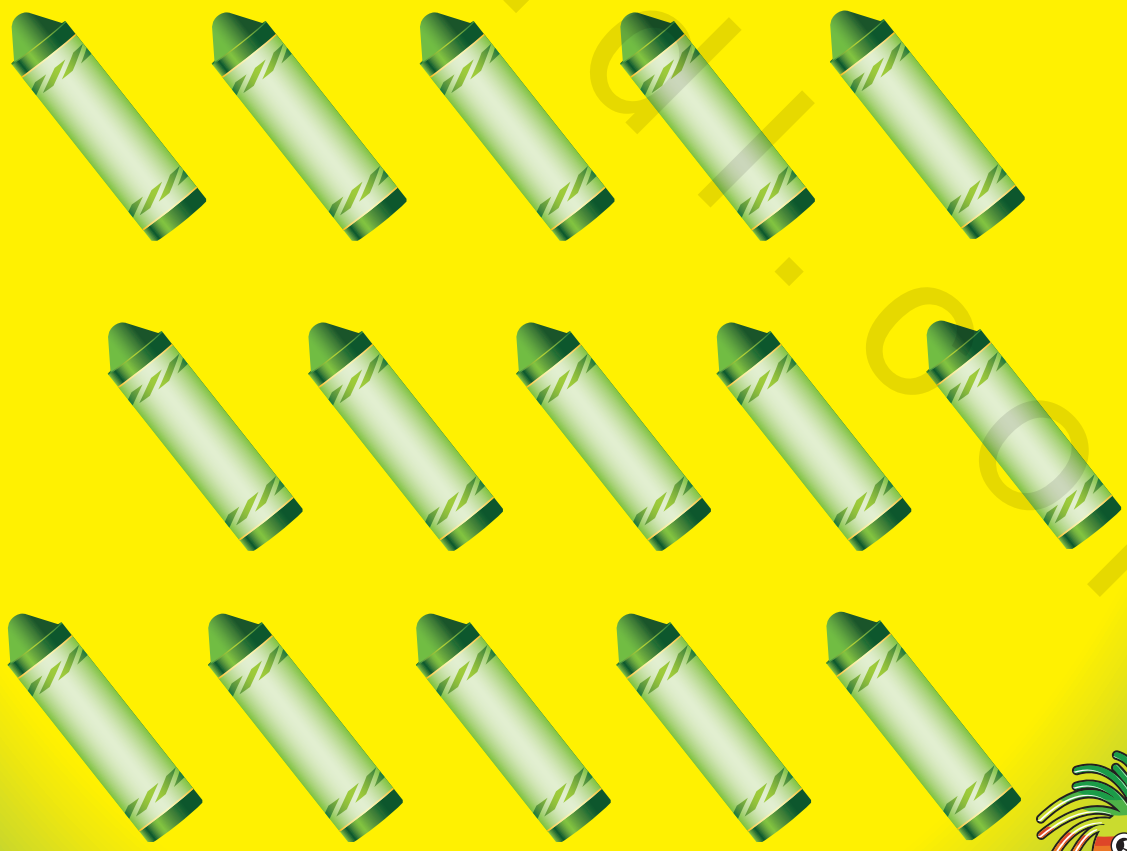

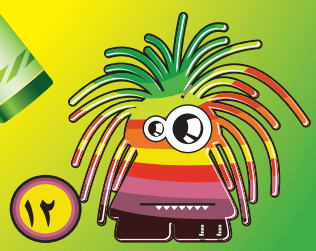

obeikandl.com

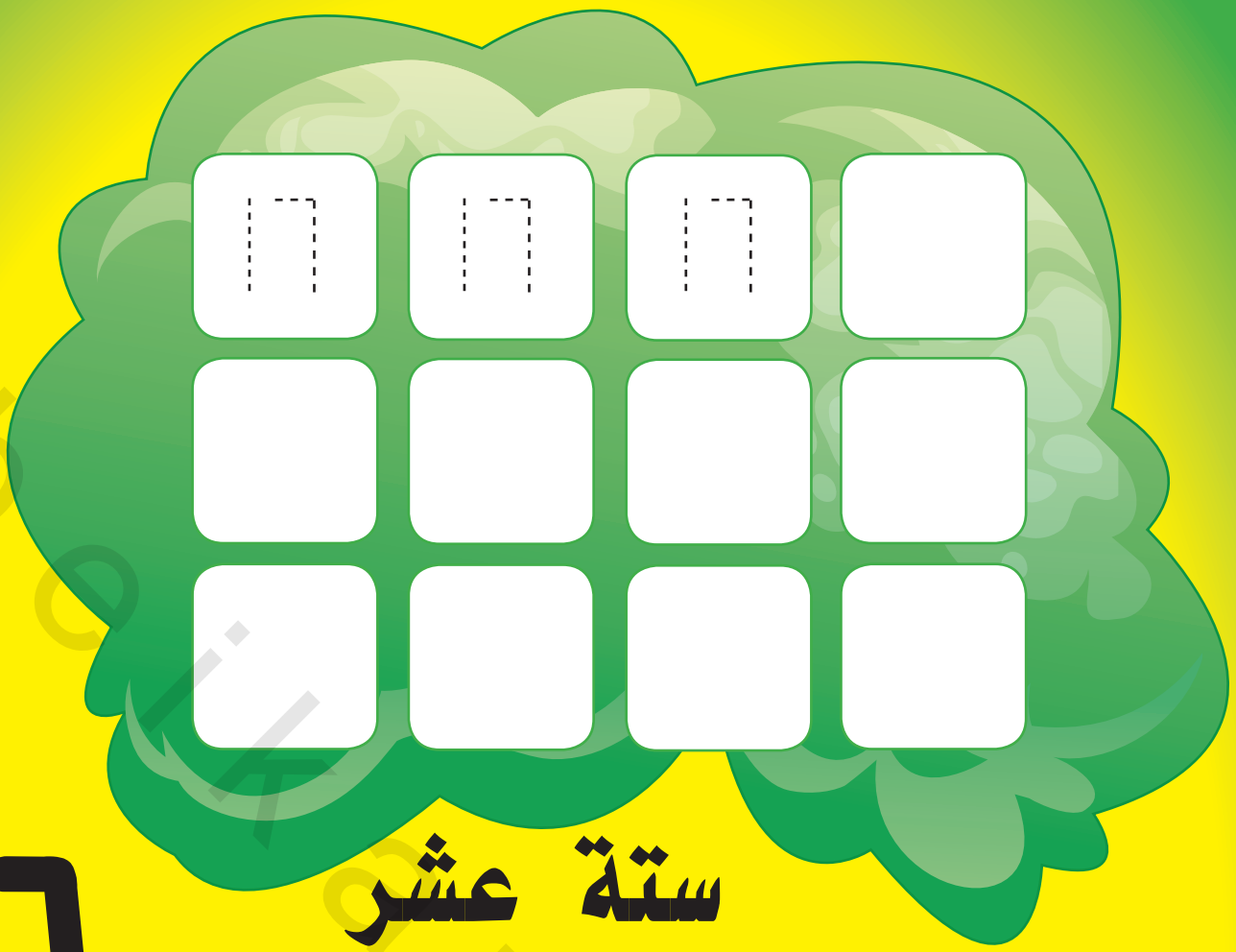

ستة عشر

١٦

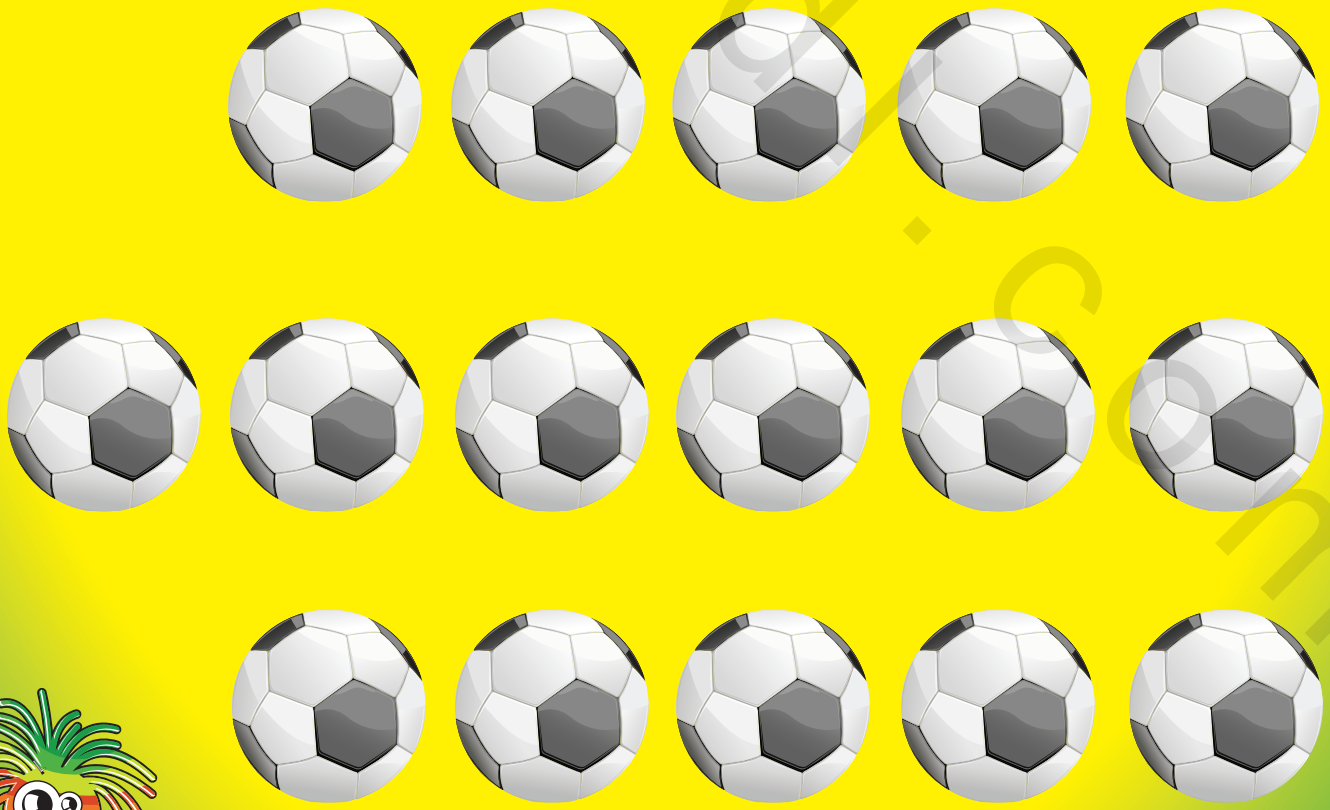

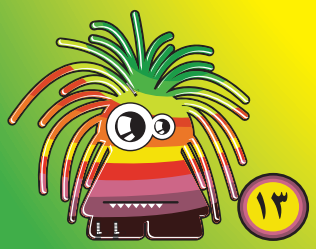

obeikandl.com

١٧	١٧	١٧	١٧

١٧

سبعة عشر

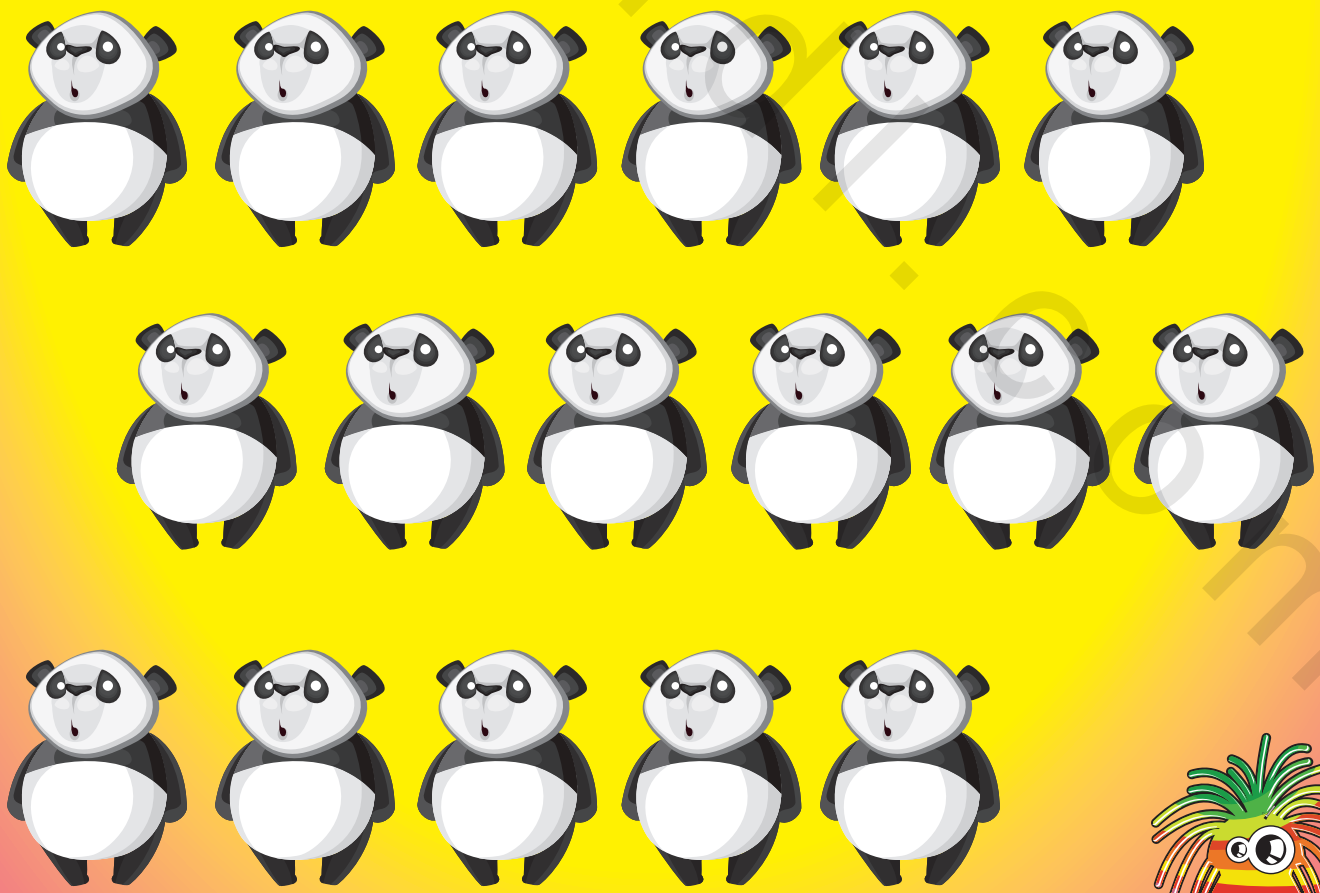

١٨	١٨	١٨	١٨

١٨

ثمانية عشر

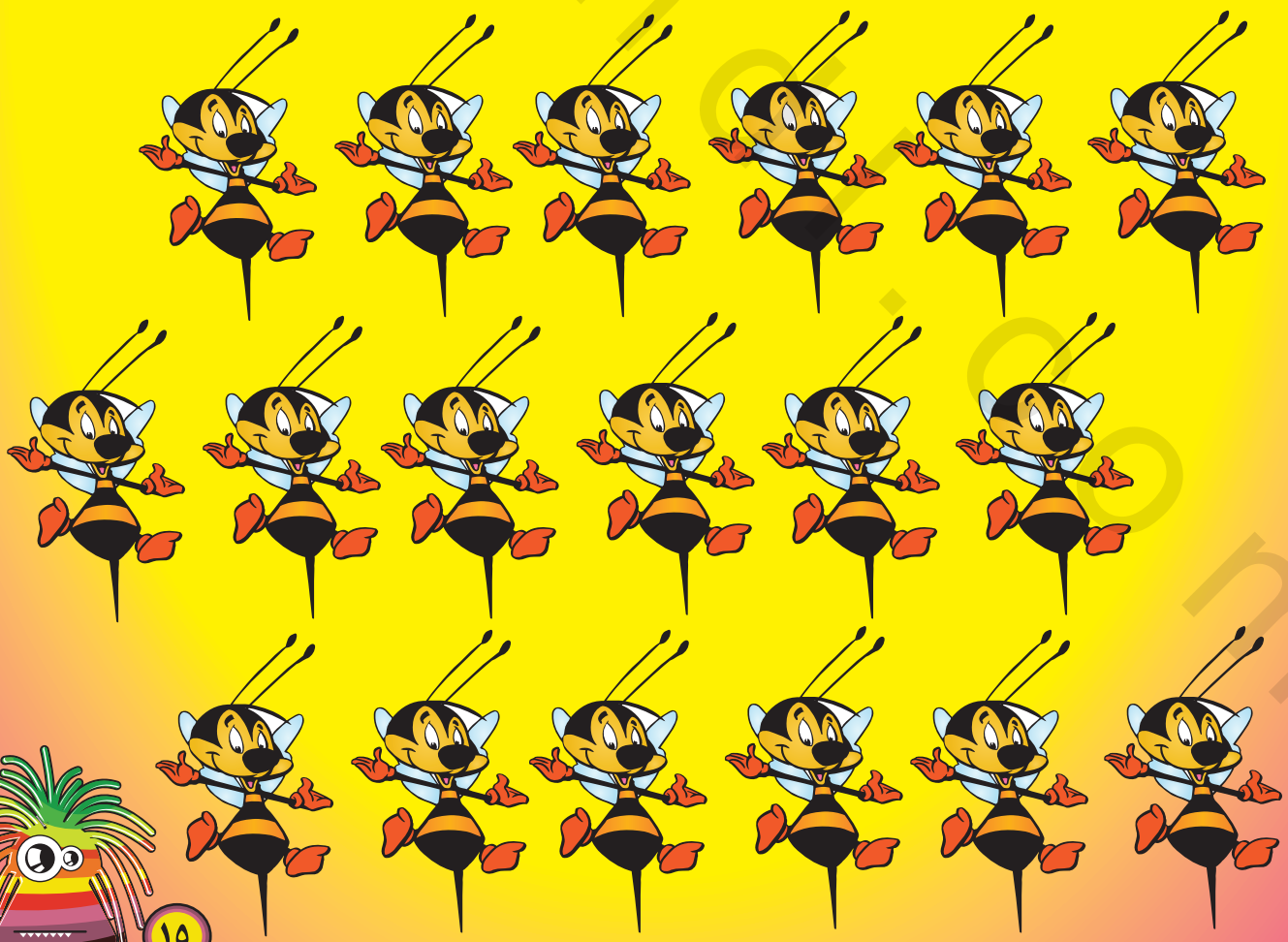

١٩	١٩	١٩	١٩

١٩

تسعة عشر

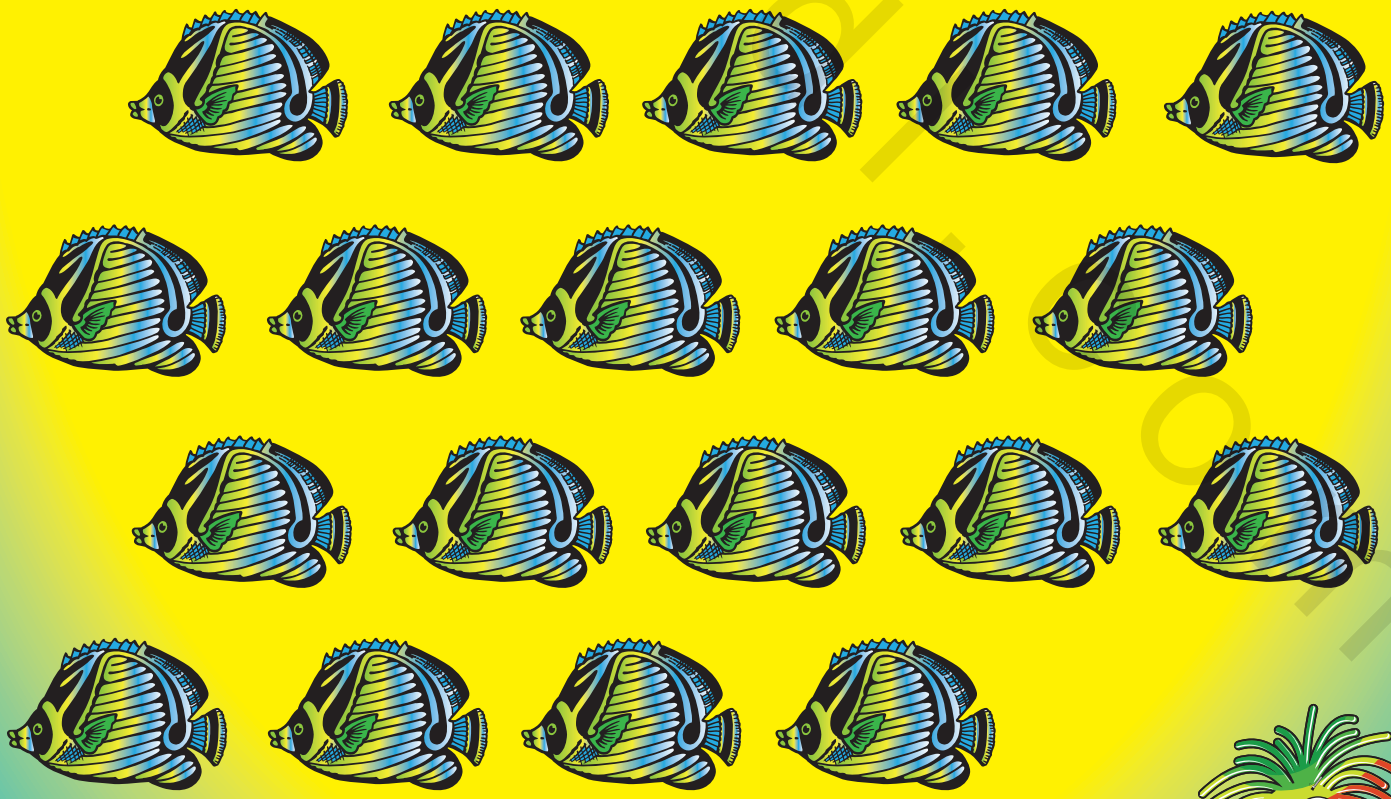

٢٠	٢٠	٢٠	٢٠

٢٠

عشرون

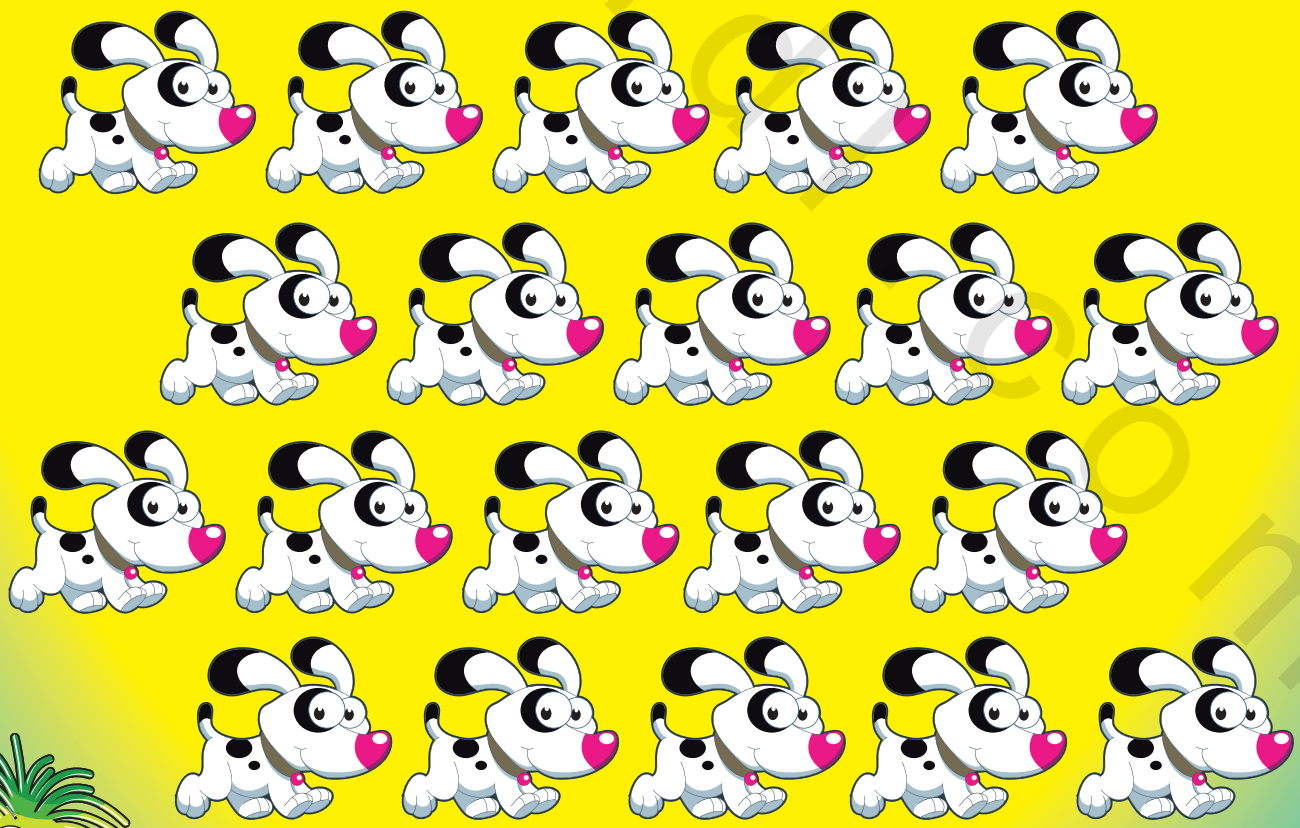

عد ووصل بالعدد الصحيح

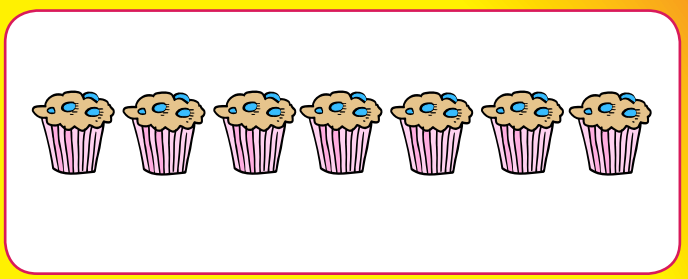

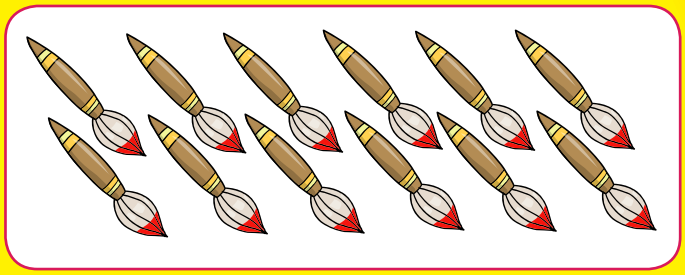

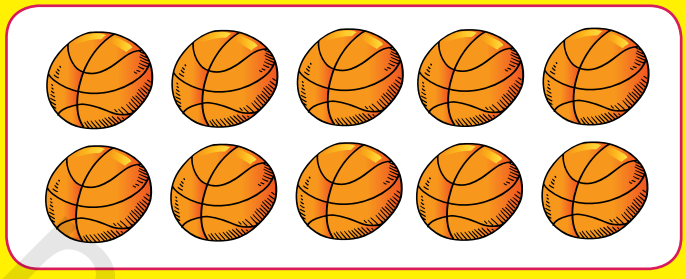

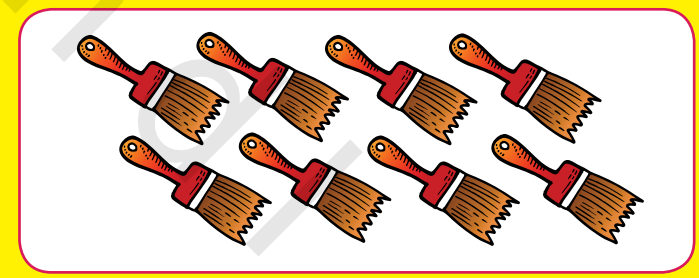

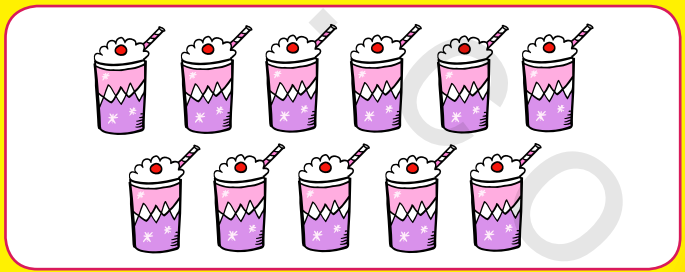

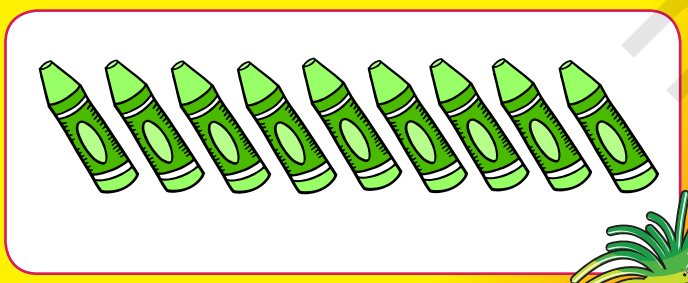

١٠

٨

١١

٩

٧

١٢

obeikandl.com

ضع علامة ✓ على الأخف وزنا

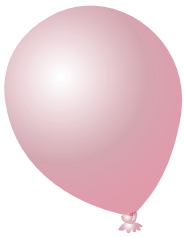

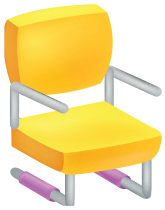

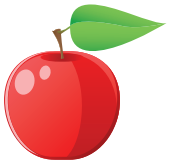

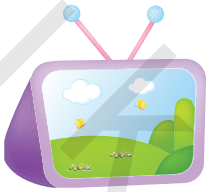

ضع علامة ✓ على الأثقل وزنا

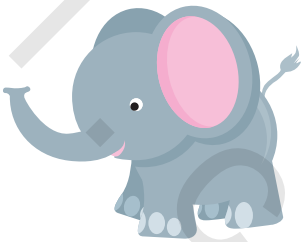

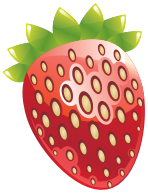

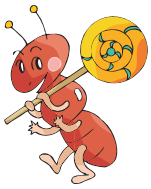

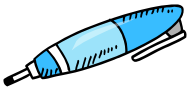

obeikandl.com

ضع دائرة حول عدد قطع الجبن التى يحتاجها الفئران

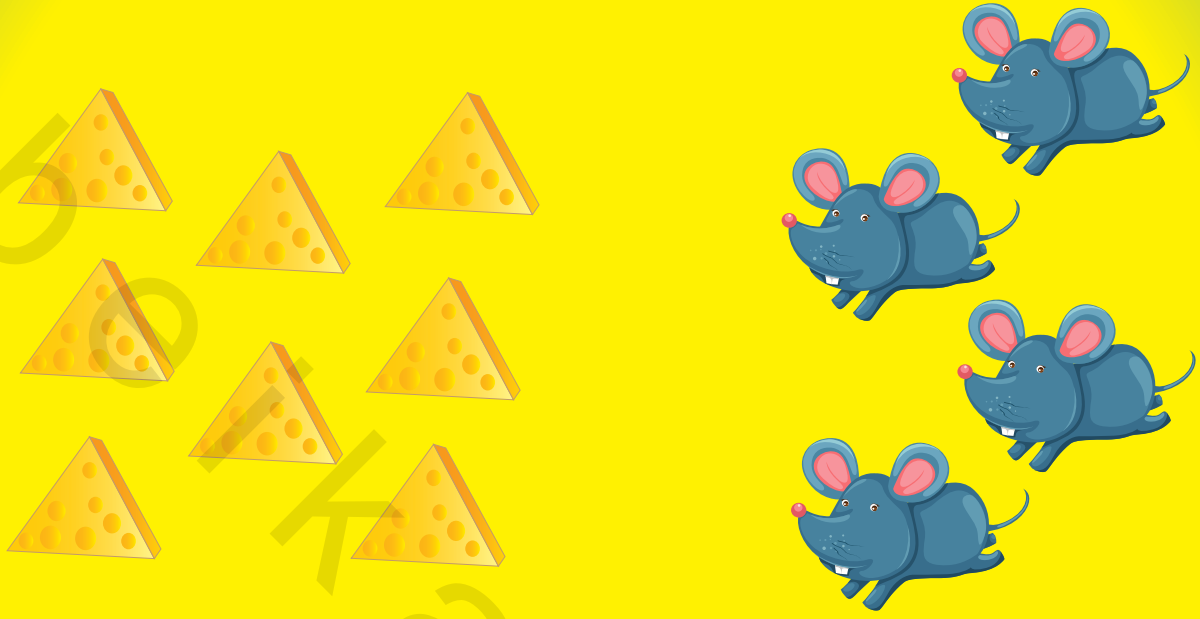

ضع دائرة حول الرقم الصحيح

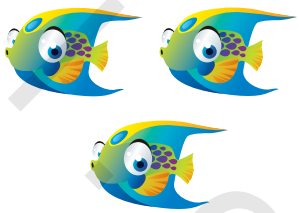

٢ ٣

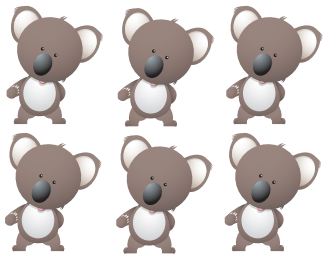

٦ ٩

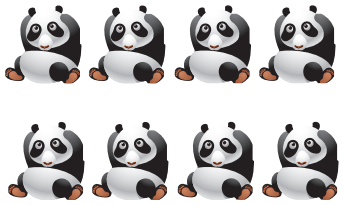

٥ ٨

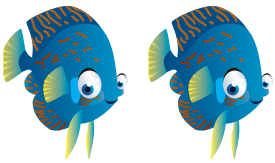

٧ ٢

obeikandl.com

لون العدد المكتوب

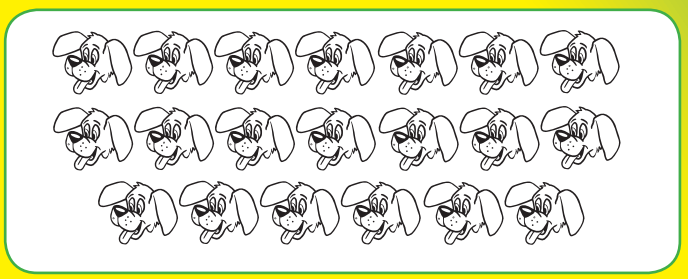

١٥

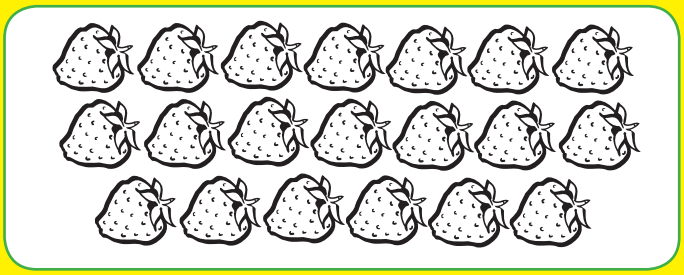

٨

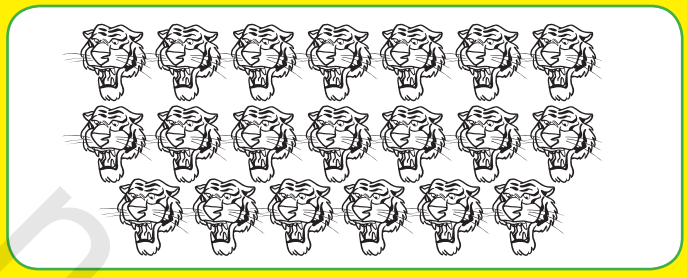

٢٠

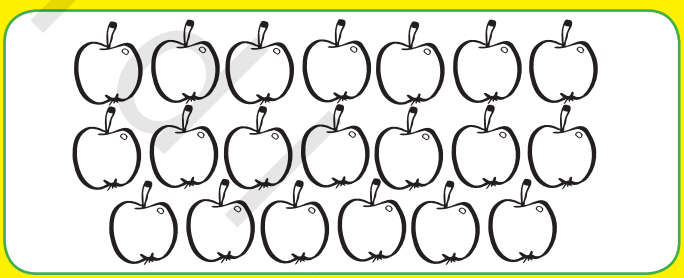

١٠

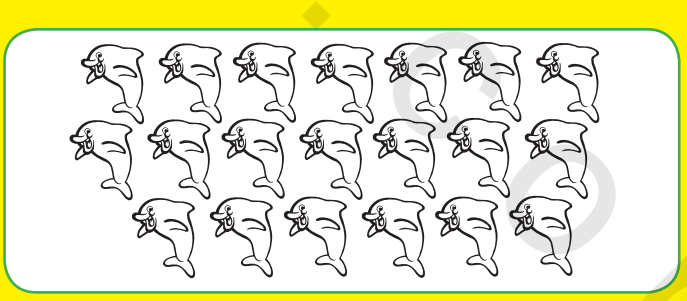

٩

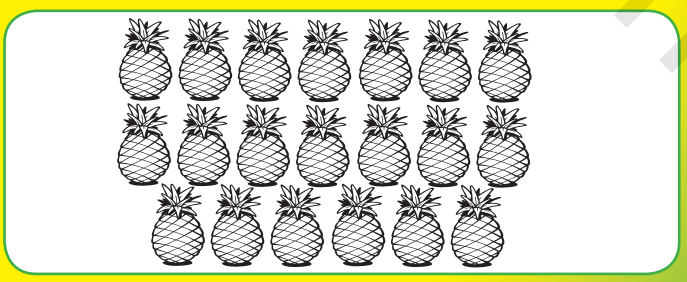

١٧

obeikandl.com

عد وصل بالعدد الصحيح

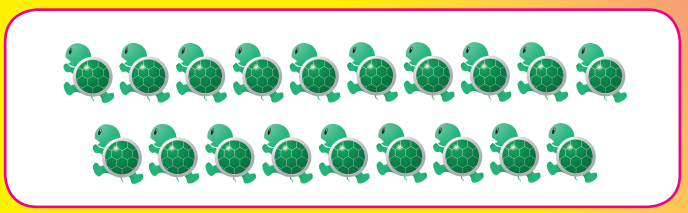

١٥

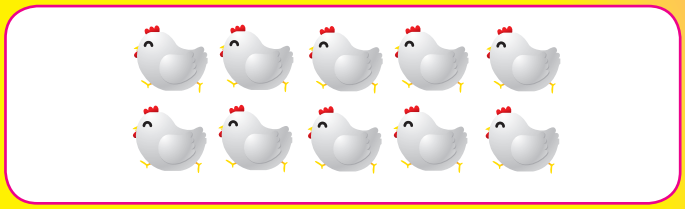

٢٠

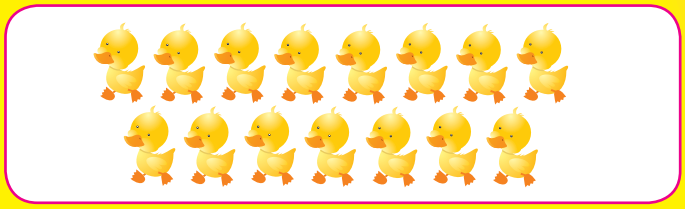

١٢

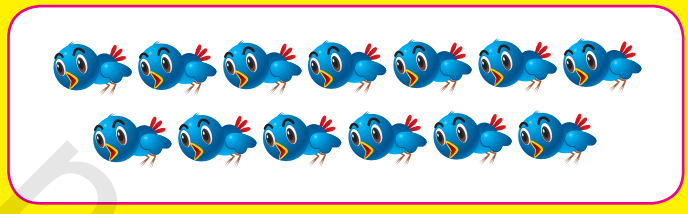

١٦

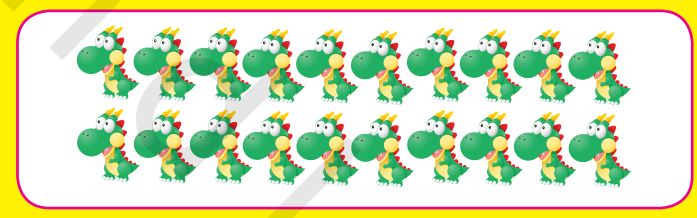

٩

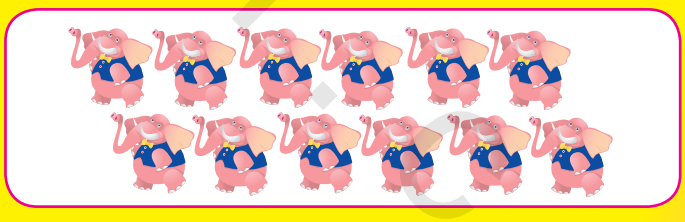

١٩

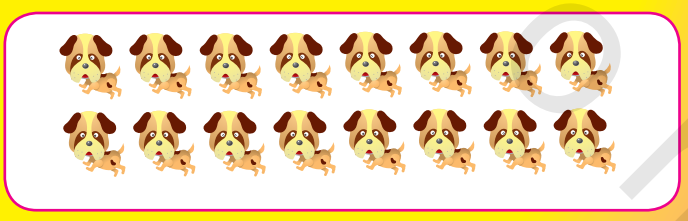

١٣

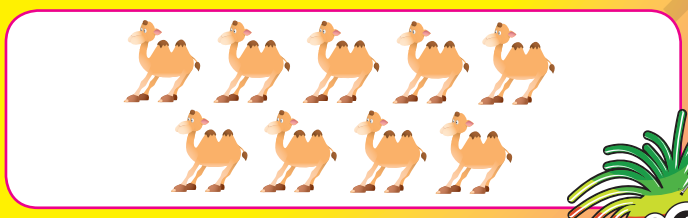

١٠

obeikandl.com

اكتب عدد الأرجل

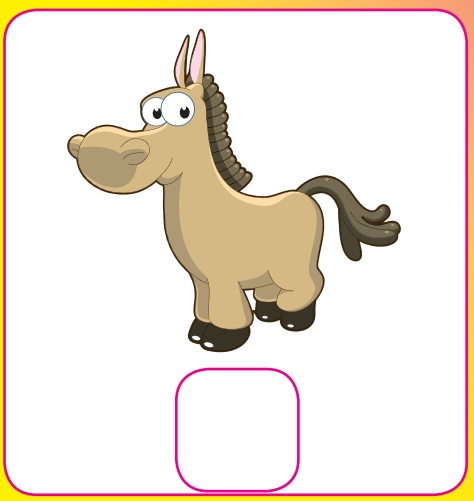

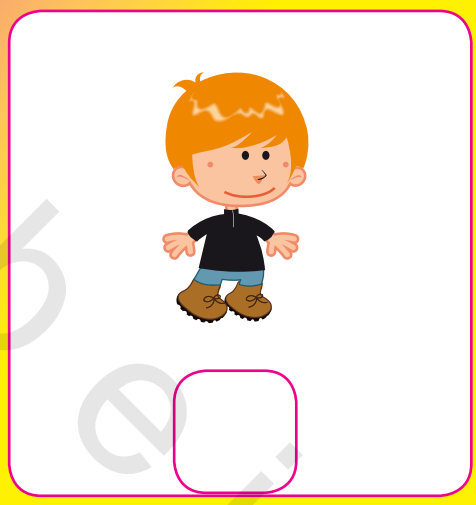

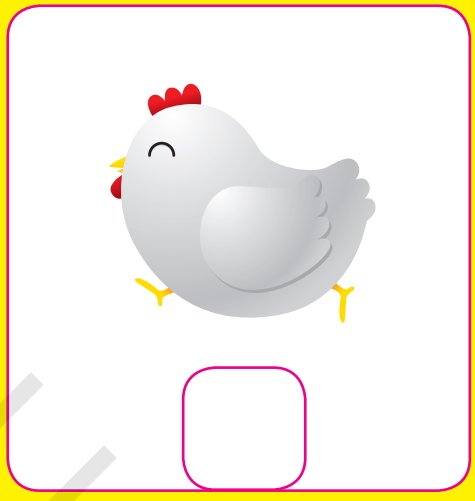

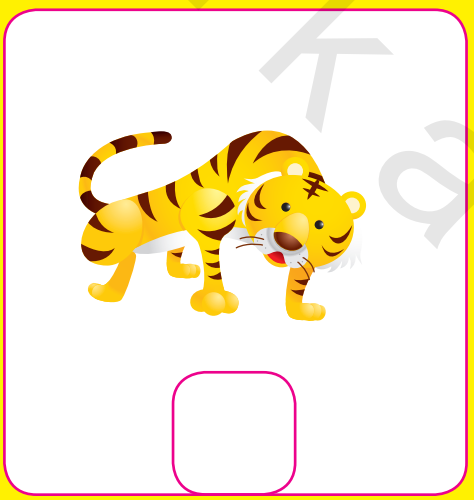

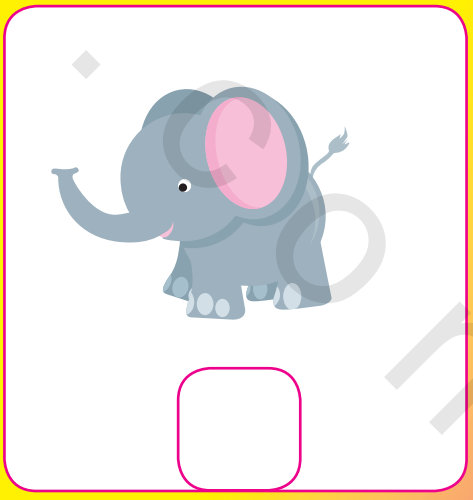

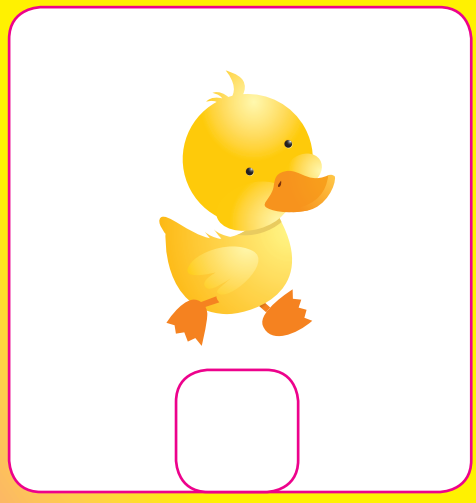

obeikandl.com

عد وأكتب

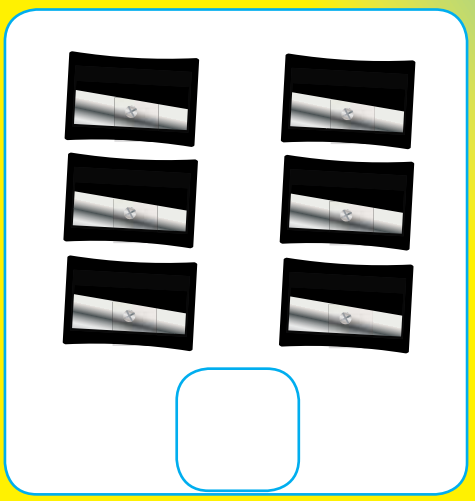

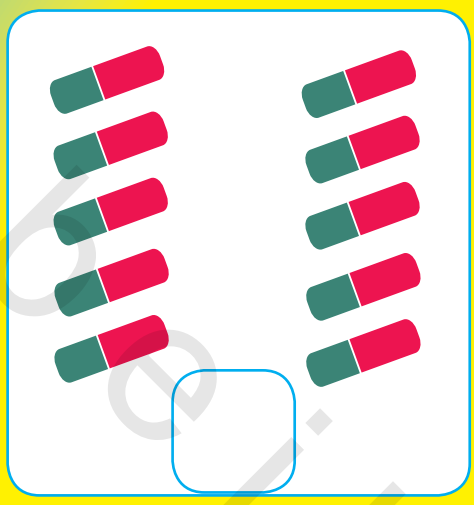

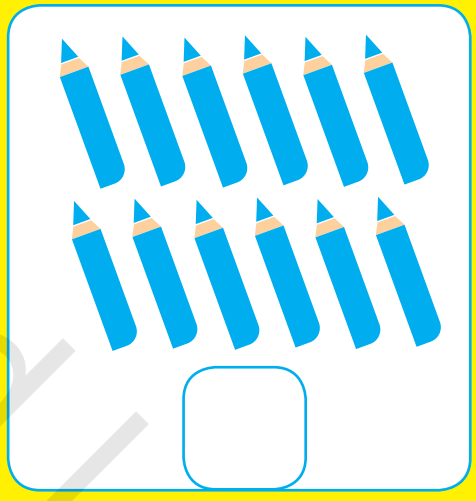

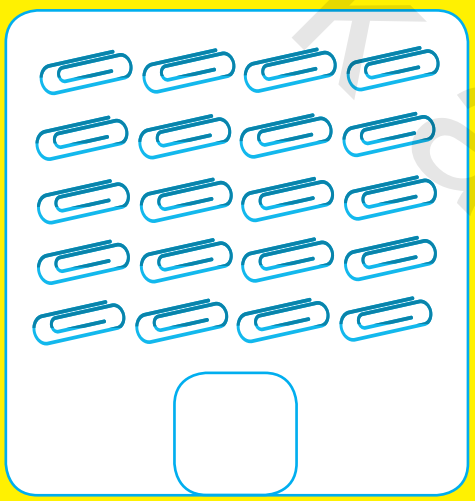

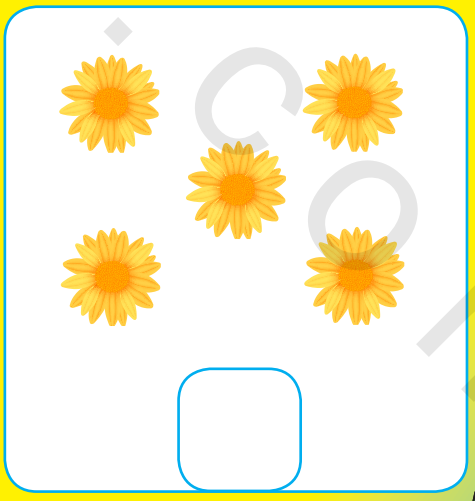

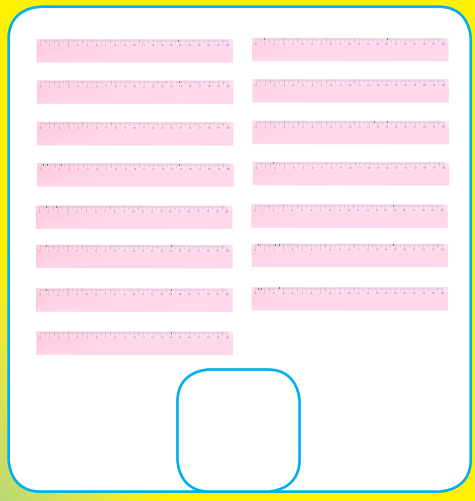

obeikandl.com

لون كرة لكل طفل

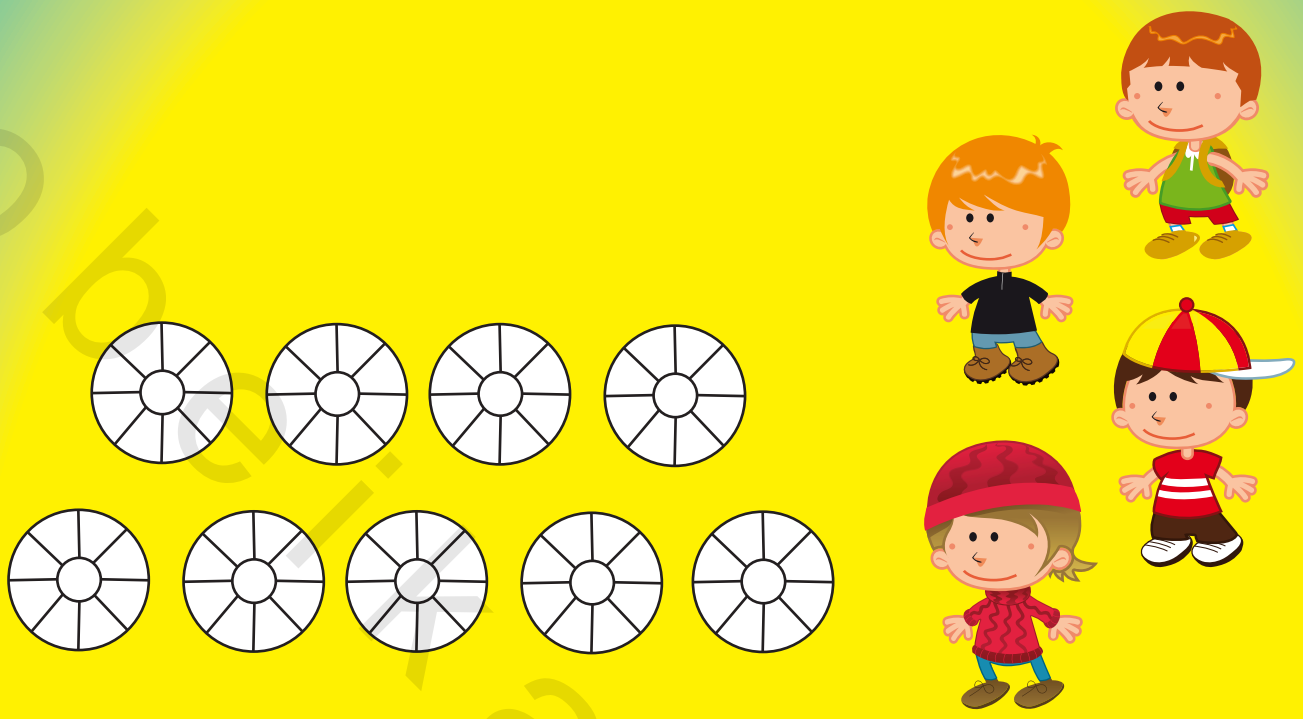

ضع دائرة حول العدد الصحيح

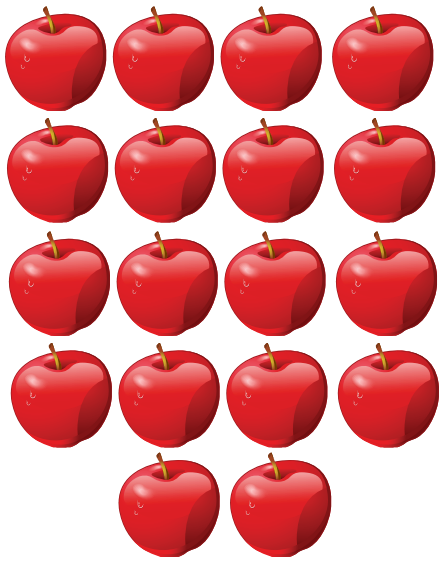

١٨ ١٢

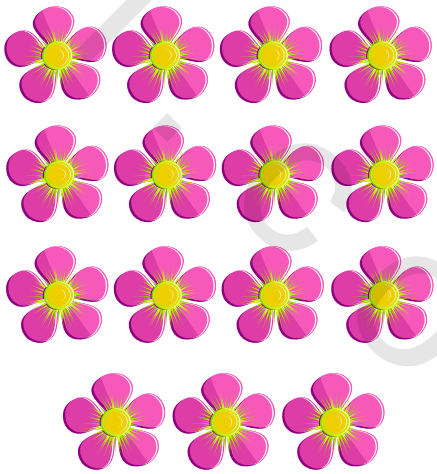

٢٥ ١٥

obeikandl.com

ضع دائرة حول العدد الصحيح

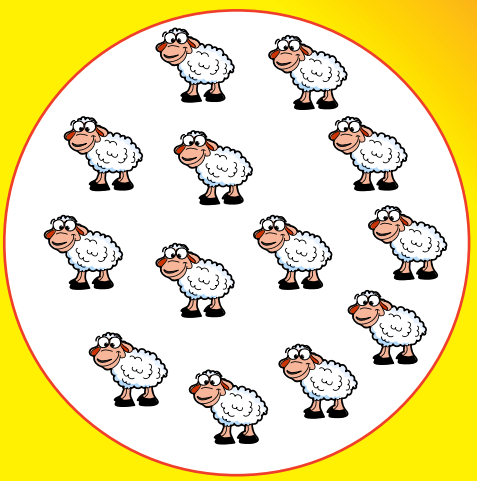

١٣ ١٥ ١٠

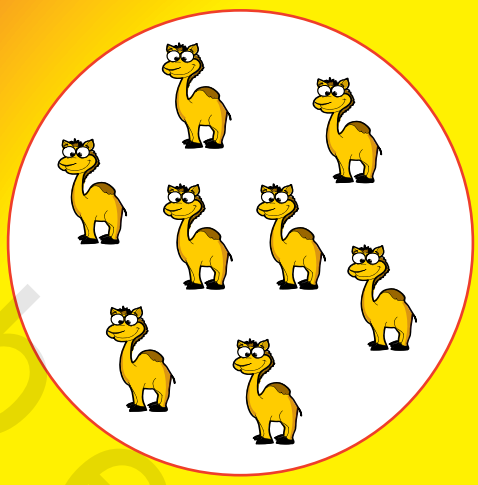

٨ ٥ ١٠

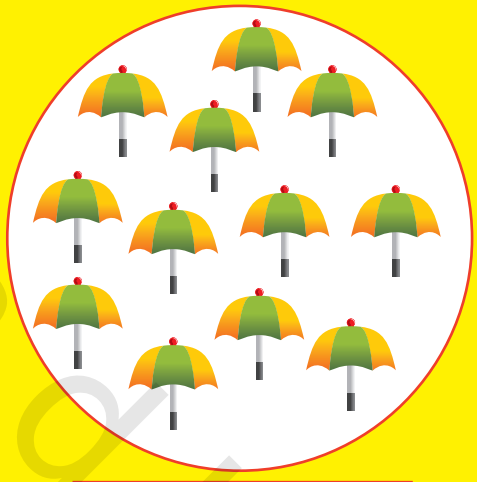

١٧ ١٢ ٢٠

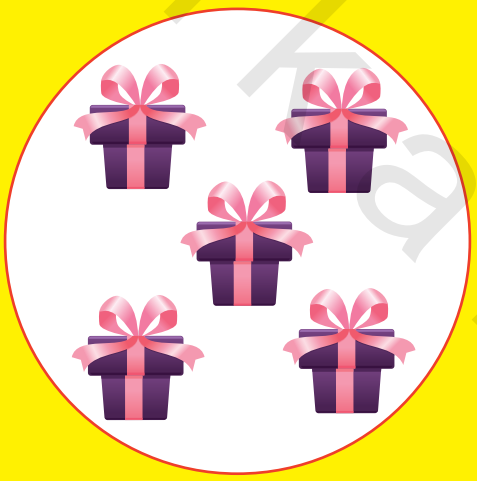

٦ ٤ ٥

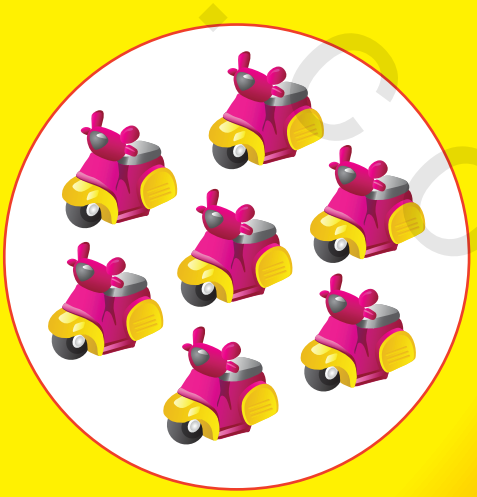

٧ ١١ ٥

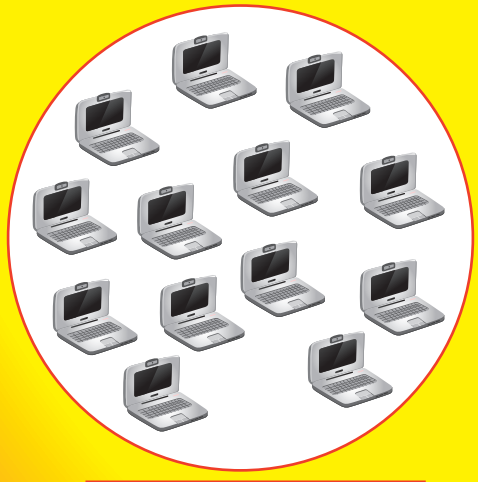

١٠ ١٨ ١٤

صل العدد بالاسم المناسب

٦	عشـــرة
٤	عشرون
١٠	ستـــــة
٨	أربعـة
٢٠	ثمانية

obeikandl.com

لون العدد المكتوب

١٥

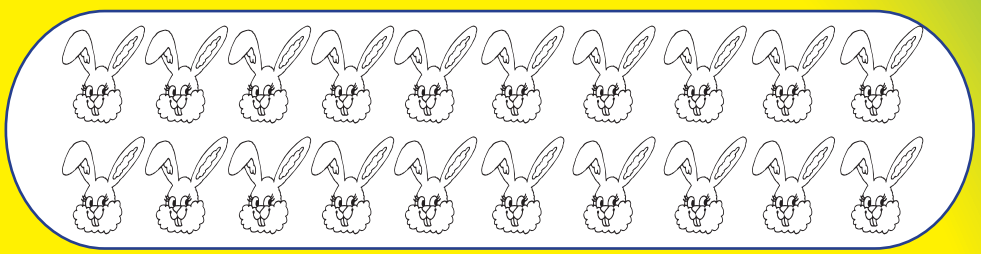

٨

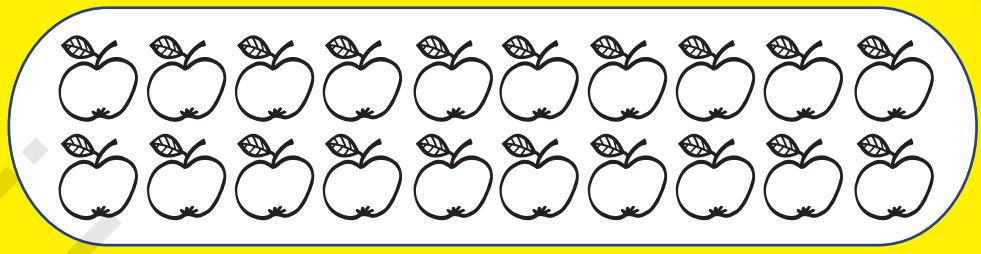

٢٠

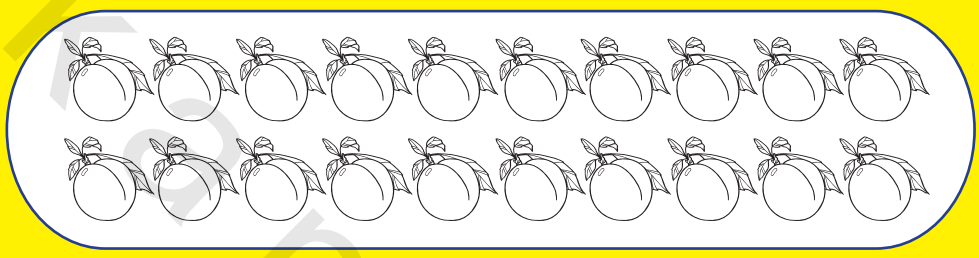

١٠

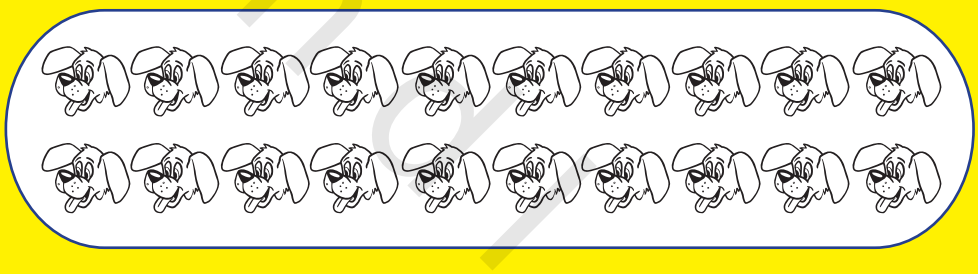

٩

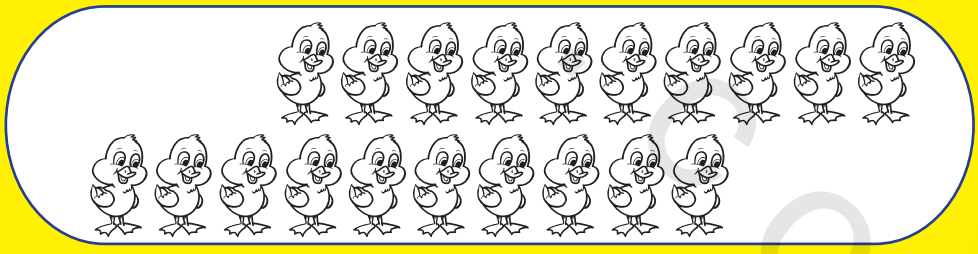

١٧

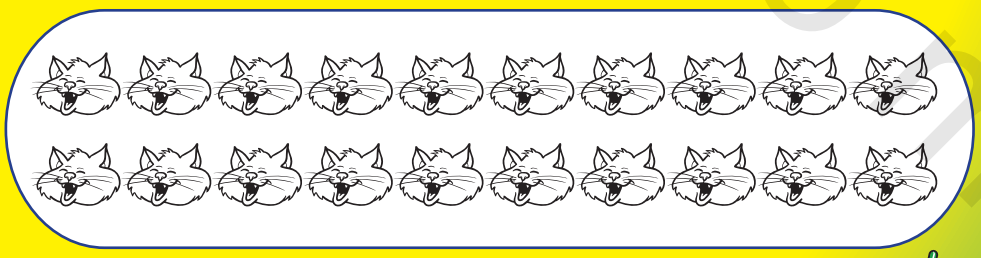

obeikandl.com

الأرقام تصاعدياً

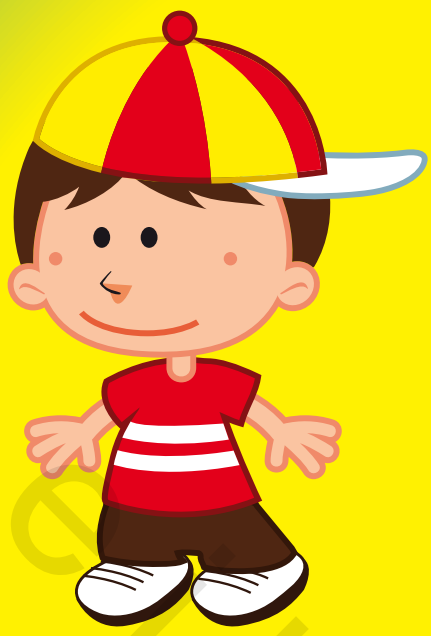

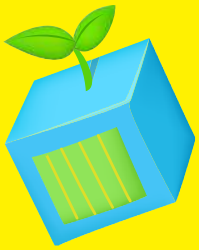

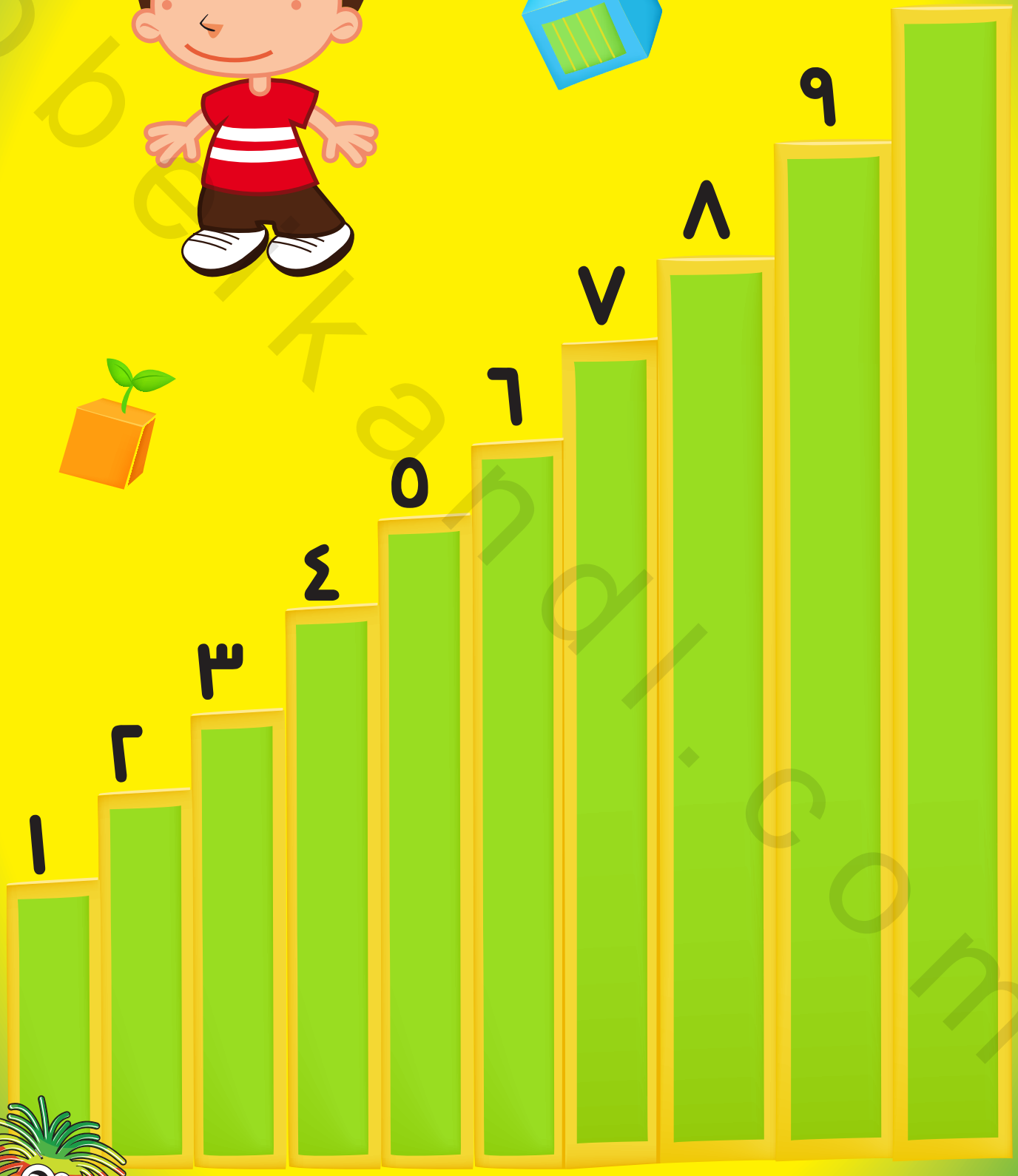

obeikandl.com

صل العدد بالاسم والشكل المناسب

ثلاثة	٩	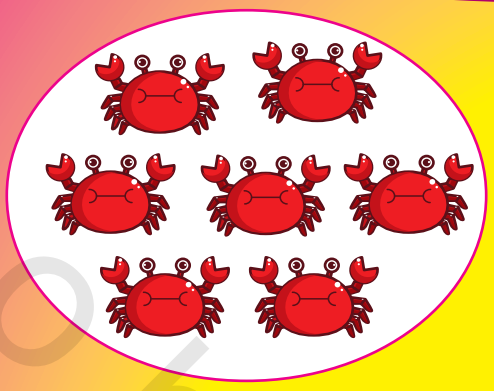
اثنى عشر	١٣	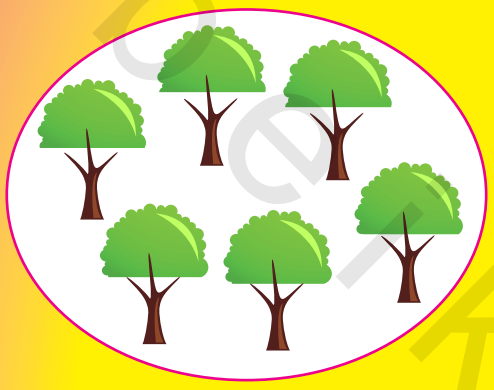
سبعة	٥	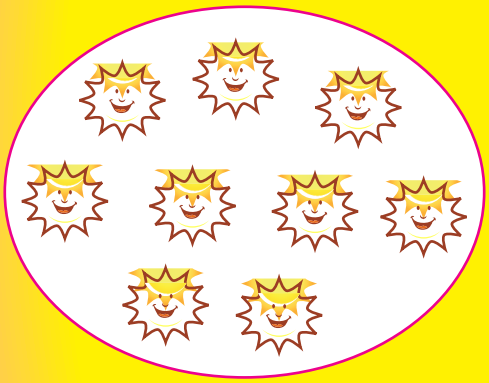
تسعة	٧	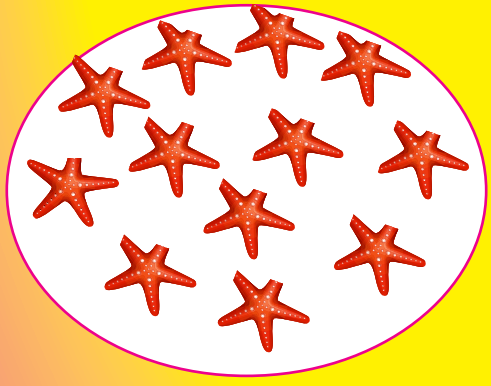
ستة	٦	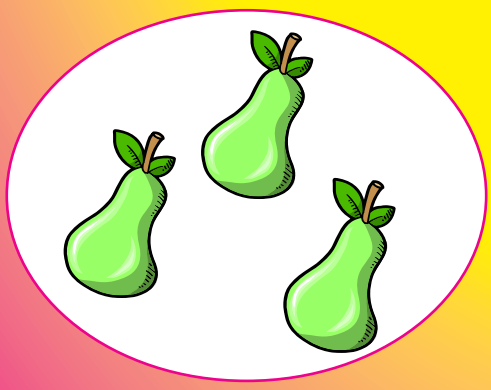
	٣	
	٢٠	
	١٢	

obeikandl.com

أكمل الأعداد

١			
	٦		
			١٢
١٧			٢٠

obeikandl.com

١	٢	٣	٤
واحد	اثنين	ثلاثة	اربعة
٥	٦	٧	٨
خمسة	ستة	سبعة	ثمانية
٩	١٠	١١	١٢
تسعة	عشرة	إحداى عشر	إثنى عشر
١٣	١٤	١٥	١٦
ثلاثة عشر	اربعة عشر	خمسة عشر	ستة عشر
١٧	١٨	١٩	٢٠
سبعة عشر	ثمانية عشر	تسعة عشر	عشرون